UCA Universidad de Cádiz
Vicerrectorado de Digitalización e Infraestructuras
Área de Infraestructuras
Edificio Constitución 1812
Paseo Carlos III nº 3, 11.003 Cádiz
Tel. 956 01 56 63 Fax 956 01 58 96

Examen práctico

1.

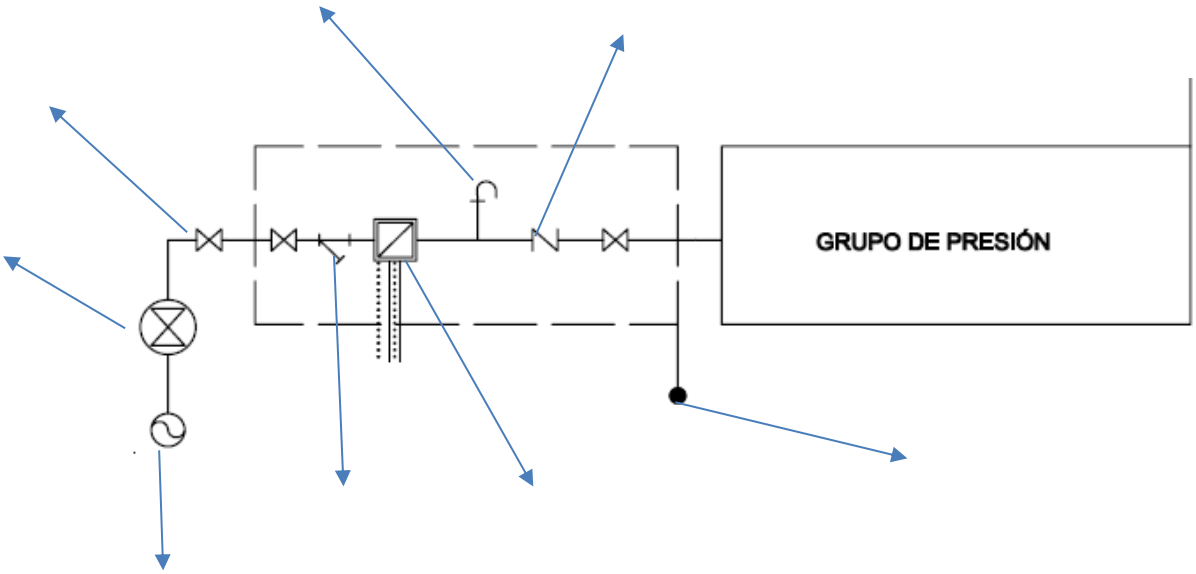

Indica cada uno de los elementos de esta instalación de agua que están señalados. **(2 puntos)**

2. Realiza el esquema eléctrico para un arranque directo de un motor trifásico con pulsadores de parada y marcha, tanto el esquema de fuerza y el de maniobra. Incluyendo los pilotos de señalización de parada y marcha **(2 puntos)**

UCA Universidad de Cádiz

Vicerrectorado de Digitalización e Infraestructuras

Área de Infraestructuras
Edificio Constitución 1812
Paseo Carlos III nº 3, 11.003 Cádiz
Tel. 956 01 56 63 Fax 956 01 58 96

3. Indica a que corresponde cada uno de los símbolos eléctricos que se indican. **(2 puntos)**

Símbolo	Descripción
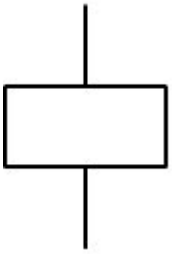	
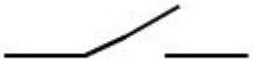	
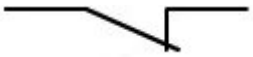	
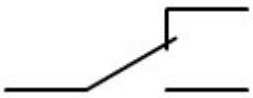	
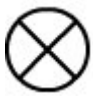	
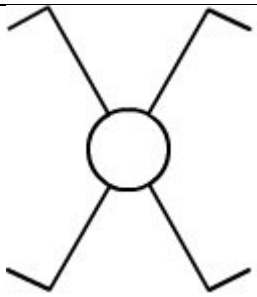	
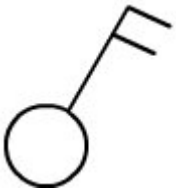	

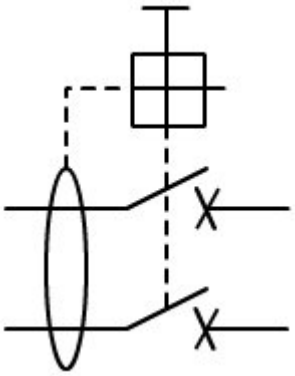	
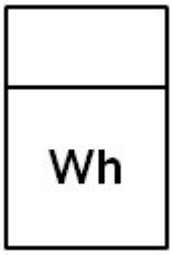	
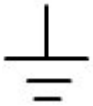	

4. Enumera cinco herramientas de mano específicas para trabajos de carpintería. **(1 punto)**

5. Enumera cinco herramientas de mano específicas para trabajos de fontanería. **(1 punto)**

Área de Infraestructuras
Edificio Constitución 1812
Paseo Carlos III nº 3, 11.003 Cádiz
Tel. 956 01 56 63 Fax 956 01 58 96

6. Enumera cinco herramientas de mano específicas para trabajos de albañilería. **(1 punto)**

7. Enumera cinco herramientas de mano específicas para trabajos de electricidad. **(1 punto)**